2019年度

Ba 化 学 問 題

注 意

1．試験開始の指示があるまでこの問題冊子を開いてはいけません。
2．解答用紙はすべてＨＢの黒鉛筆またはＨＢの黒のシャープペンシルで記入することになっています。ＨＢの黒鉛筆・消しゴムを忘れた人は監督に申し出てください。(万年筆・ボールペン・サインペンなどを使用してはいけません。)
3．この問題冊子は12ページまでとなっています。試験開始後，ただちにページ数を確認してください。なお，問題番号はⅠ～Ⅴとなっています。
4．解答用紙にはすでに受験番号が記入されていますので，出席票の受験番号が，あなたの受験票の番号であるかどうかを確認し，出席票の氏名欄に氏名のみを記入してください。なお，出席票は切り離さないでください。
5．解答は解答用紙の指定された解答欄に記入し，その他の部分には何も書いてはいけません。
6．解答用紙を折り曲げたり，破ったり，傷つけたりしないように注意してください。
7．計算には，この問題冊子の余白部分を使ってください。
8．この問題冊子は持ち帰ってください。

マーク・センス法についての注意

マーク・センス法とは，鉛筆でマークした部分を機械が直接よみとって採点する方法です。

1．マークは，下記の記入例のようにＨＢの黒鉛筆で枠の中をぬり残さず濃くぬりつぶしてください。
2．１つのマーク欄には１つしかマークしてはいけません。
3．訂正する場合は消しゴムでよく消し，消しくずはきれいに取り除いてください。

マーク記入例：

A	1	2	3	4	5
	○	○	●	○	○

（３と解答する場合）

問題を解くにあたって，必要ならば次の値を用いよ。

気体定数：　$R=8.31\times10^{3}$ Pa・L/(K・mol)

ファラデー定数：　$F=9.65\times10^{4}$ C/mol

原子量：　H=1.0，C=12.0，N=14.0，O=16.0，Cu=63.5

I．次の設問1～6に答えよ。解答は，それぞれに与えられたa～eから1つずつ選び，その記号を解答用紙の所定欄にマークせよ。

1．次の記述のうち，正しくないものはどれか。

a．Ne，Ar，Kr の最外殻電子の数は等しいが，価電子の数は異なる。

b．不対電子の数は，N，O，F の順に減少する。

c．Al，Zn，Sn は全て両性元素である。

d．原子半径は，Si，P，S の順で小さくなる。

e．^{1}H，^{2}H，^{3}H は，互いに同位体の関係にある。

2．次の記述のうち，正しいものはどれか。

a．ミセルは流動性を失ったコロイド溶液である。

b．水酸化鉄(Ⅲ)のコロイド溶液に，ゼラチンをいれると析出しやすくなる。

c．親水コロイドは，少量の電解質を加えると析出する。

d．シリカゲルは流動性のないコロイドである。

e．コロイド粒子は半透膜を通過する。

3．分子式 $C_5H_{10}O_2$ で表されるカルボン酸には，何種類の構造異性体が存在するか。

a．3種類　　b．4種類　　c．5種類　　d．6種類　　e．7種類

4．

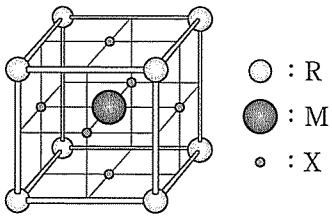

3種類の元素R，M，Xからなり，右図に示す単位格子の結晶構造（ペロブスカイト構造）をもつ物質の組成式はどれか。

a．R_2MX

b．R_3MX

c．R_2MX_2

d．R_3MX_2

e．RMX_3

5．次の反応のうち，酸化還元反応はどれか。

a．$CaCO_3 + 2HCl \rightarrow CaCl_2 + H_2O + CO_2$

b．$2KMnO_4 + 3H_2SO_4 + 5H_2O_2 \rightarrow 2MnSO_4 + 5O_2 + 8H_2O + K_2SO_4$

c．$NaCl + H_2SO_4 \rightarrow NaHSO_4 + HCl$

d．$2CrO_4^{2-} + 2H^+ \rightarrow Cr_2O_7^{2-} + H_2O$

e．$Ag^+ + Cl^- \rightarrow AgCl$

6．次のイ～ニのうち，正しくない記述はいくつあるか。

イ．アクリロニトリルを縮合重合させると，ポリアクリロニトリルが得られる。

ロ．ε-カプロラクタムに少量の水を加えて加熱すると，開環重合によりナイロン66が得られる。

ハ．セルロースとデンプンは多糖類であり，フルクトースとマルトースは単糖類である。

ニ．1,3-ブタジエンに適量のアクリロニトリルを加えて共重合させると，NBRと呼ばれる合成ゴムが得られる。

a．0個　　b．1個　　c．2個　　d．3個　　e．4個

Ⅱ. 次の文を読み，下記の設問1～3に答えよ。解答は解答用紙の所定欄にしるせ。

弱酸HAとその塩MAは水溶液中で，それぞれ式(1)と(2)のように電離する。

$$HA \rightleftarrows H^+ + A^- \quad (1)$$

$$MA \rightleftarrows M^+ + A^- \quad (2)$$

HAの電離定数は $K_a = 1.0 \times 10^{-5}$ mol/L とする。ただし，MAは水溶液中で完全に電離し，M^+ が加水分解してMOHとなる割合は非常に少なく無視できるものとする。また，水のイオン積は $K_w = 1.0 \times 10^{-14}$ mol^2/L^2 とする。

1．0.10 mol/LのHA水溶液中におけるHAの電離度 α を求め，有効数字2桁でしるせ。また，水溶液のpHを求め，小数第1位までしるせ。

2．水溶液中で A^- は式(3)のように加水分解する。式(3)の加水分解定数 K_h は式(4)で表される。0.10 mol/LのMA水溶液のpHを求め，小数第1位までしるせ。

$$A^- + H_2O \rightleftarrows HA + OH^- \quad (3)$$

$$K_h = \frac{[HA][OH^-]}{[A^-]} \quad (4)$$

3．0.10 mol/LのHA水溶液500 mLと0.10 mol/LのMA水溶液500 mLを混合して緩衝液を作成した。この緩衝液のpHを求め，小数第1位までしるせ。

Ⅲ．次の文を読み，下記の設問１～４に答えよ。解答は解答用紙の所定欄にしるせ。

一般に，気体の溶解度は高温になるほど減少する。その理由は，次のように理解できる。気体分子が液体に溶けると，（　イ　）が著しく低下し，その分が（　ロ　）に変換される。すなわち，気体の溶解は（　ハ　）を伴う過程である。ルシャトリエの原理により，温度が上昇するほど（　ニ　）反応の向きに平衡が移動するので，一定圧力のもとでは，気体の溶解度は高温になるほど減少する。また，気体の液体への溶解度は，気体の種類によって異なる。

いま，1.00 L の水が入った容積 3.93 L の密閉容器に 0.200 mol の二酸化炭素を封入した。この容器の温度を 20 ℃に保ち，溶解平衡に到達させたところ，容器内の二酸化炭素の圧力は P〔Pa〕となった。ただし，20 ℃，1.01×10^5 Pa の二酸化炭素が水 1 L に溶ける体積は，標準状態に換算すると 0.87 L であり，二酸化炭素の水に対する溶解度は，ヘンリーの法則に従うものとする。

1．文中の空所(イ)～(ニ)それぞれにあてはまる語句の組み合わせとして，もっとも適当なものはどれか。次の a ～ h から 1 つ選び，その記号をマークせよ。

	イ	ロ	ハ	ニ
a	活性化エネルギー	結合エネルギー	発熱	吸熱
b	活性化エネルギー	結合エネルギー	吸熱	発熱
c	活性化エネルギー	熱	発熱	吸熱
d	活性化エネルギー	熱	吸熱	発熱
e	運動エネルギー	結合エネルギー	発熱	吸熱
f	運動エネルギー	結合エネルギー	吸熱	発熱
g	運動エネルギー	熱	発熱	吸熱
h	運動エネルギー	熱	吸熱	発熱

2．文中の下線部の例として，「アンモニアの水への溶解度は，窒素や酸素に比べてはるかに大きい」ことが知られている。その理由を 40 字以内でしるせ。

3．温度 20 ℃で溶解平衡に到達させたとき，水に溶解した二酸化炭素の物質量〔mol〕を P を用いてしるせ。ただし，数値部分は有効数字 2 桁でしるせ。

4．温度 20 ℃で溶解平衡に到達させたとき，水に溶解した二酸化炭素の質量〔g〕を求め，その値を有効数字 2 桁でしるせ。

Ⅳ．次の文を読み，下記の設問１～４に答えよ。解答は解答用紙の所定欄にしるせ。

黄銅鉱をケイ砂，石灰石，コークスとともに強熱して得られた硫化銅(Ⅰ)を，さらに転炉で空気を吹き込みながら加熱すると，純度 99 %程度の粗銅が得られる。粗銅を電解精錬することにより純度 99.99 %の純銅が得られる。単体の銅は熱濃硫酸と反応し，硫酸銅(Ⅱ)を含む溶液を生成する。硫酸銅(Ⅱ)の水溶液に少量のアンモニア水を加えると青白色沈殿Aを生じ，さらに過剰にアンモニア水を加えると沈殿Aは再溶解し，錯イオンBを含む深青色の水溶液を生成する。

1．粗銅には Au，Ag，Fe，Ni などの不純物が含まれる。粗銅の電解精錬に関する記述として正しいものを，次の a～e から１つ選び，その記号をマークせよ。

a．陽極で Fe と Ni は酸化されて，Fe^{2+} や Ni^{2+} になる。

b．陽極で Au や Ag は酸化されて，Au^{+} や Ag^{+} になる。

c．陰極で Fe^{2+} や Ni^{2+} は還元されて，Fe や Ni になる。

d．陰極で Au^{+} と Ag^{+} は還元されて，Au と Ag になる。

e．陰極で Fe と Ni は酸化されて，Fe^{2+} や Ni^{2+} になる。

2．1.00×10^{3} A の電流を 9.65 時間通じて 20.0 kg の粗銅を電解精錬したところ，10.0 kg の純銅が得られた。この質量は，消費された電気量が全て Cu^{2+} の還元に使用された場合に得られる銅の質量の何％に相当するか，有効数字３桁でしるせ。

3．文中の下線部の反応の化学反応式をしるせ。

4．化合物Aの化学式と，錯イオンBのイオン式をしるせ。

V．芳香族化合物の分離実験に関する次の文を読み，下記の設問１～３に答えよ。解答は解答用紙の所定欄にしるせ。

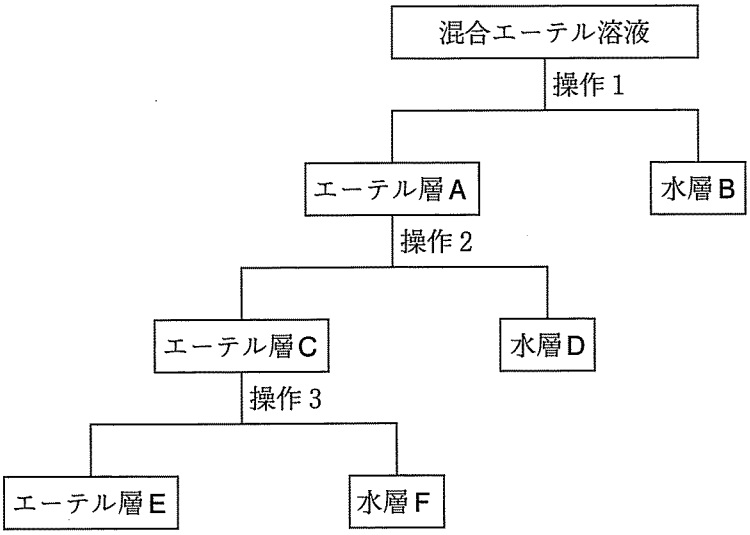

アセチルサリチル酸，サリチル酸メチル，アニリン，アセトアニリドの４つの芳香族化合物のみを含むエーテル溶液がある。この溶液に図に示した操作１～３を行い，４つの芳香族化合物を分離した。操作１では希塩酸，操作２では試薬Ｚ水溶液，操作３では水酸化ナトリウム水溶液を，それぞれ必要量を加えて分液ろうとでよく振って静置した後，エーテル層Ａ，Ｃ，Ｅと水層Ｂ，Ｄ，Ｆに分離した。水層Ｄを適切に処理すると，アセチルサリチル酸のみが得られた。

図

１．

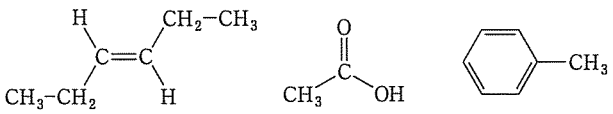

アセチルサリチル酸，サリチル酸メチル，アニリン，アセトアニリドの構造式をそれぞれしるせ。ただし，構造式は例にならってしるせ。

（構造式例）

2．操作2の試薬Zとしてもっとも適当なものを，次のa～eから1つ選び，その記号をマークせよ。

a．塩化ナトリウム　　b．硫酸　　c．塩化カルシウム

d．炭酸水素ナトリウム　　e．メタノール

3．適切な処理によってサリチル酸メチル，アニリン，アセトアニリドが得られる層を，次のa～cからそれぞれ1つずつ選び，その記号をマークせよ。

a．水層B　　b．エーテル層E　　c．水層F

【以下余白】